PYTHAGORIÁDA 2004/2005
6. ročník školní kolo

1. Auto, které jede rychlostí 90 km/h, přejede most za 14 sekund. Jak dlouhý je tento most?

2.

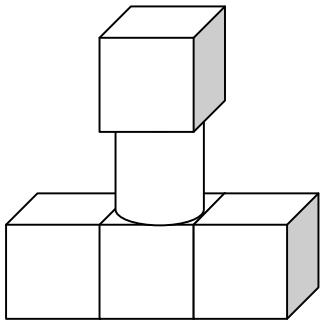

Těleso na obrázku je složeno z dílů dětské stavebnice. Nakreslete co uvidíte, když se na toto těleso podíváte shora.

3. Z číslic 1 až 6 vytvořte dvě trojciferná čísla taková, aby jejich rozdíl byl co největší.

4.

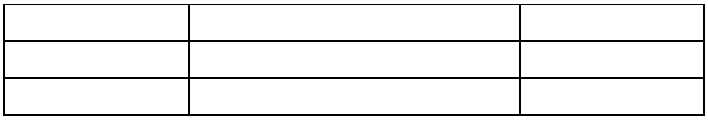

Kolik obdélníků je na obrázku?

5. Místo hvězdiček doplňte do rozdílu správné číslice

```
  * 3 5 0 *
- 3 * 9 * 5
  1 8 * 1 2
```

6.

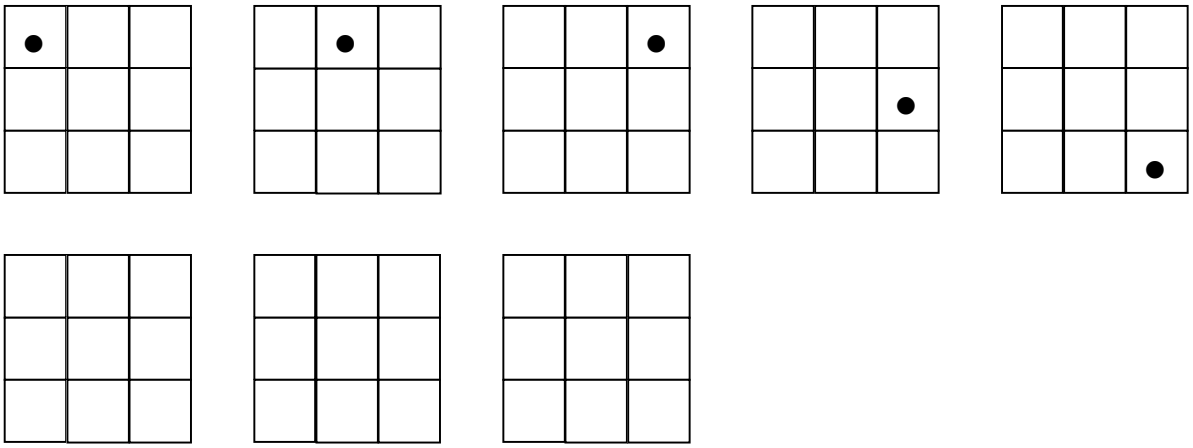

Doplňte poslední tři obrázky tak, aby všechny obrázky tvořily řadu tvořenou podle určitého pravidla.

7. Doplňte znaky početních operaci, popř. závorky tak, aby platila rovnost

4 4 4 4 4 = 2

8.

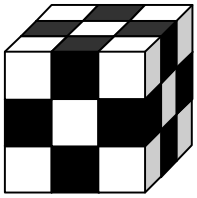

Krychle na obrázku je složena z bílých a černých krychliček tak, že žádné dvě stejnobarevné krychličky nemají společnou stěnu. Kolik bílých a kolik černých krychliček je třeba k sestavení této krychle?

9. V hotelu je 136 pokojů. Kolik číslic budete potřebovat k očíslování všech jejich dveří, jestliže čísla jednotlivých pokojů jsou sestavena z jednotlivých číslic?

10.

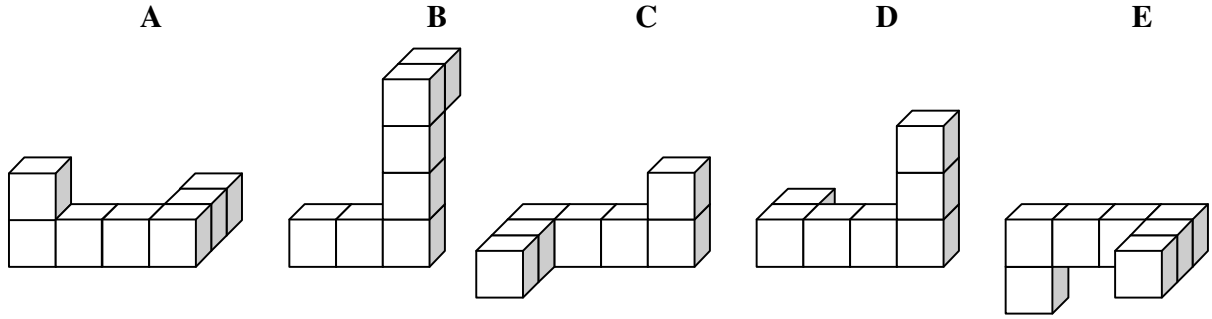

Který z obrázků znázorňuje pohled na jiné těleso než ostatní čtyři?

11. Nahraďte písmena číslicemi tak, aby zapsaná rovnost byla správná. Stejná písmena znamenají stejné číslice, různá písmena různé číslice.

HA + HA + HA + HA + HA = BA

12. Body **A**, **B**, **C**, **D**, **E** leží v přímce. Délka úsečky AB je 5 cm, úsečky BC]e 3 cm a CD je 9 cm. Vypočítejte délku úsečky AD.

13. Podél rovného úseku silnice je zasazeno 30 topolů. Jakou vzdálenost uběhl Mirek po tomto úseku silnice od prvního k poslednímu topolu, jestliže vzdálenost mezi jednotlivými topoly je 5 metrů?

14.

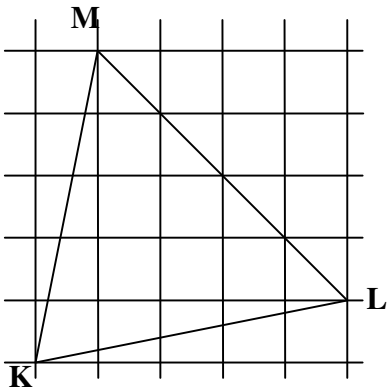

Vypočítejte obsah trojúhelníku **KLM**, jestliže čtverce čtvercové sítě mají stranu dlouhou 2 cm.

15. Janě je 7 let, mamince je 5krát více. Kolik let bude Janě, až její maminka bude 2krát starší, než je nyní?